Ph	Mechanik 7/8	Name
	Das Tragen von Lasten	Datum

Problem:

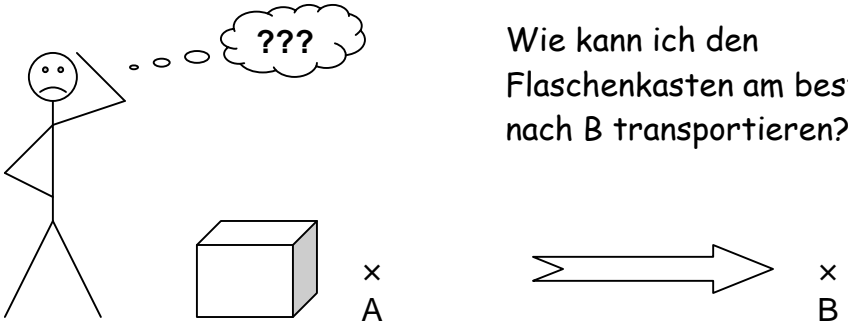

Wie kann ich den Flaschenkasten am besten von A nach B transportieren?

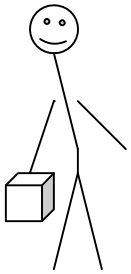

Aufgabe:

Stelle die verschiedenen Möglichkeiten dar, den Kasten zu tragen. Ein Beispiel ist die vorgegeben.
Notiere, ob diese Möglichkeit gut oder schlecht ist.

_____ _____ _____

_____ _____ _____

piko BERLIN